MATEMÁTICA

Nombre:

5 AÑOS

LA RESTA

- María tiene 4 manzanas y va comer 1 manzana, cuantas quedan

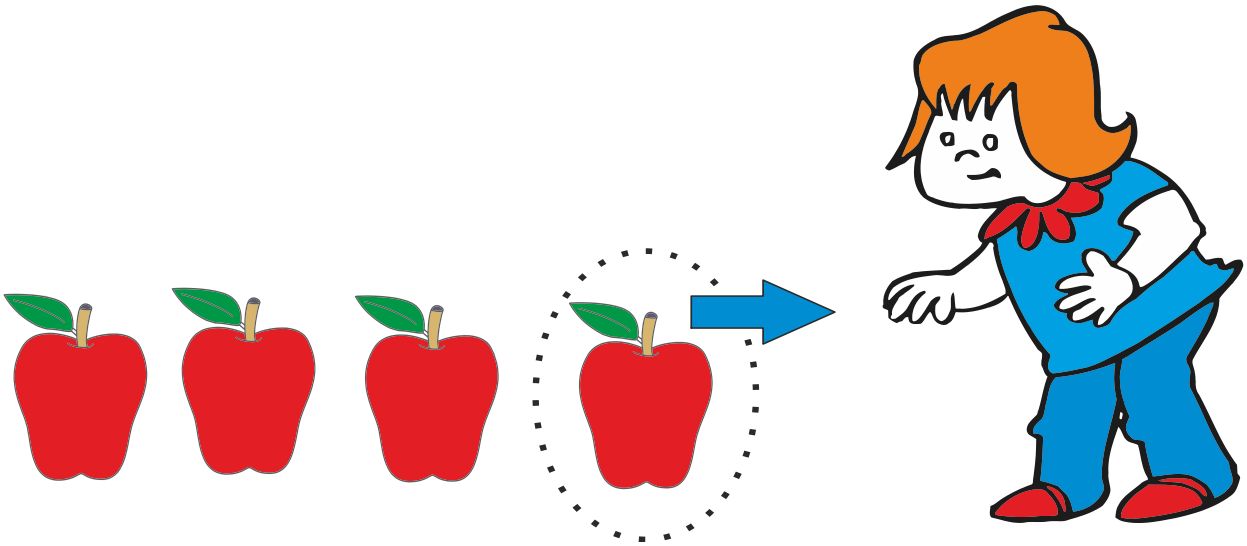

- El monito tiene 6 plátanos y va comer 3 plátanos, cuántas quedan

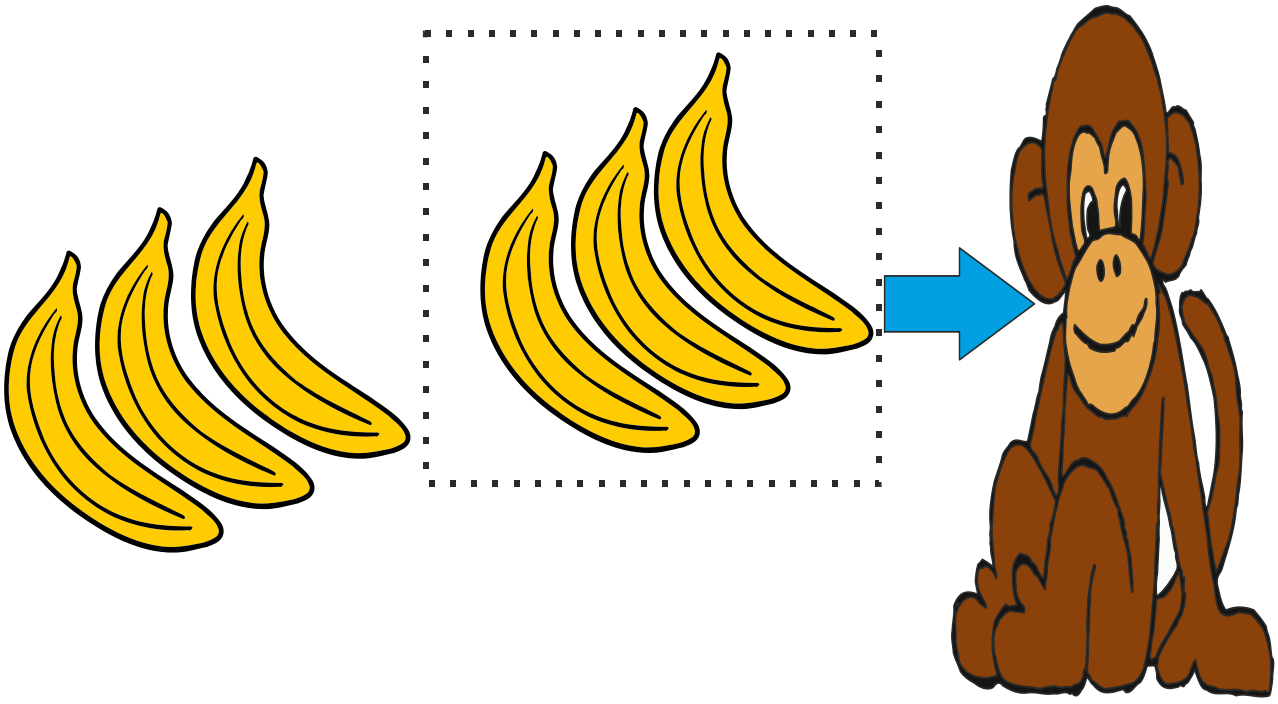

WWW.EDUCACIONPREESCOLAR.ORG

WWW.EDUCACIONPREESCOLAR.ORG

MATEMÁTICA

Nombre:

5 AÑOS

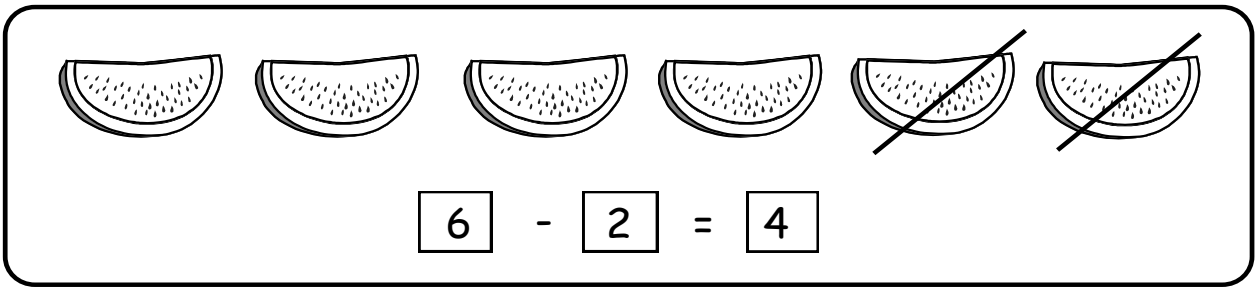

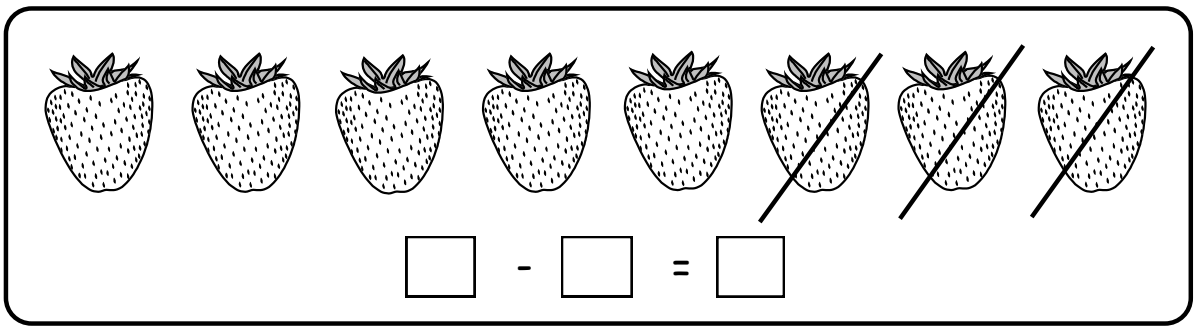

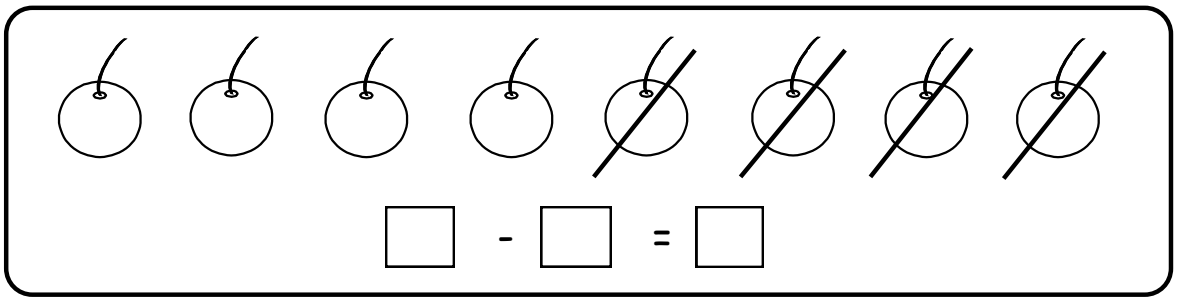

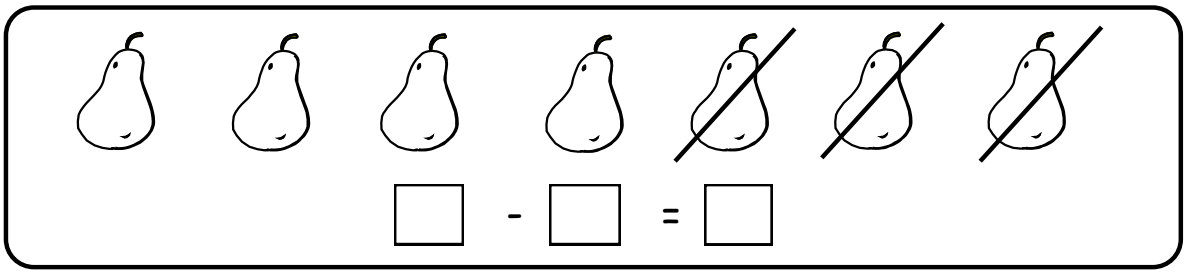

- Escribe en el primer casillero el total, en el segundo escribe los que están marcados y en el tercero los que quedan sin marcar.

WWW.EDUCACIONPREESCOLAR.ORG

MATEMÁTICA

Nombre:

5 AÑOS

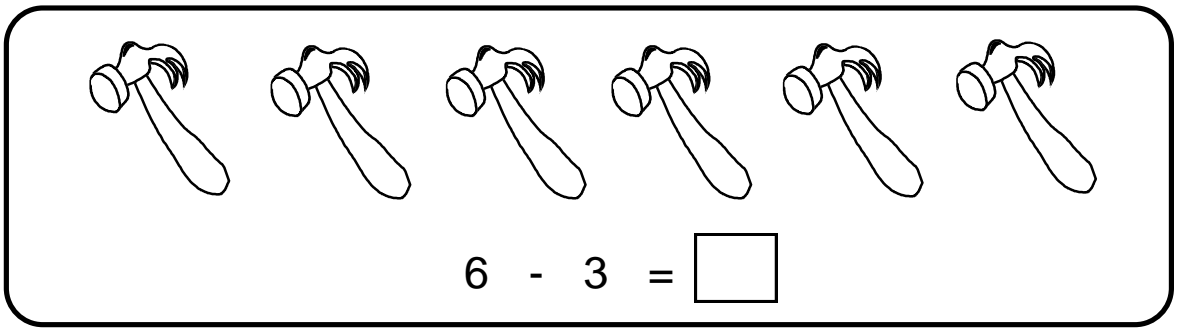

- Tarja el número que se indica en cada sustracción. Escribe la diferencia.

6 - 3 = ☐

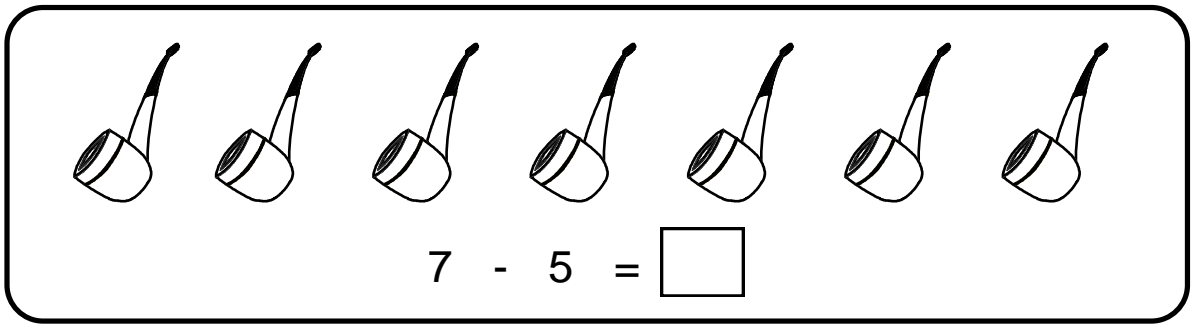

7 - 5 = ☐

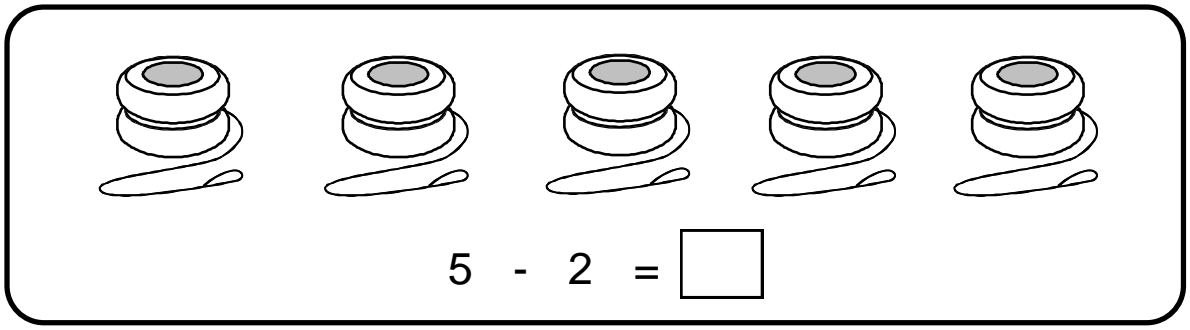

5 - 2 = ☐

Resuelve:

9 – 4	3 - 2	6 - 4	8 - 4	4 - 2
7 - 3	8 - 3	9 - 3	8 - 7	6 - 0
7 - 6	6 - 1	9 - 8	4 - 4	8 - 5

WWW.EDUCACIONPREESCOLAR.ORG

MATEMÁTICA

Nombre:

5 AÑOS

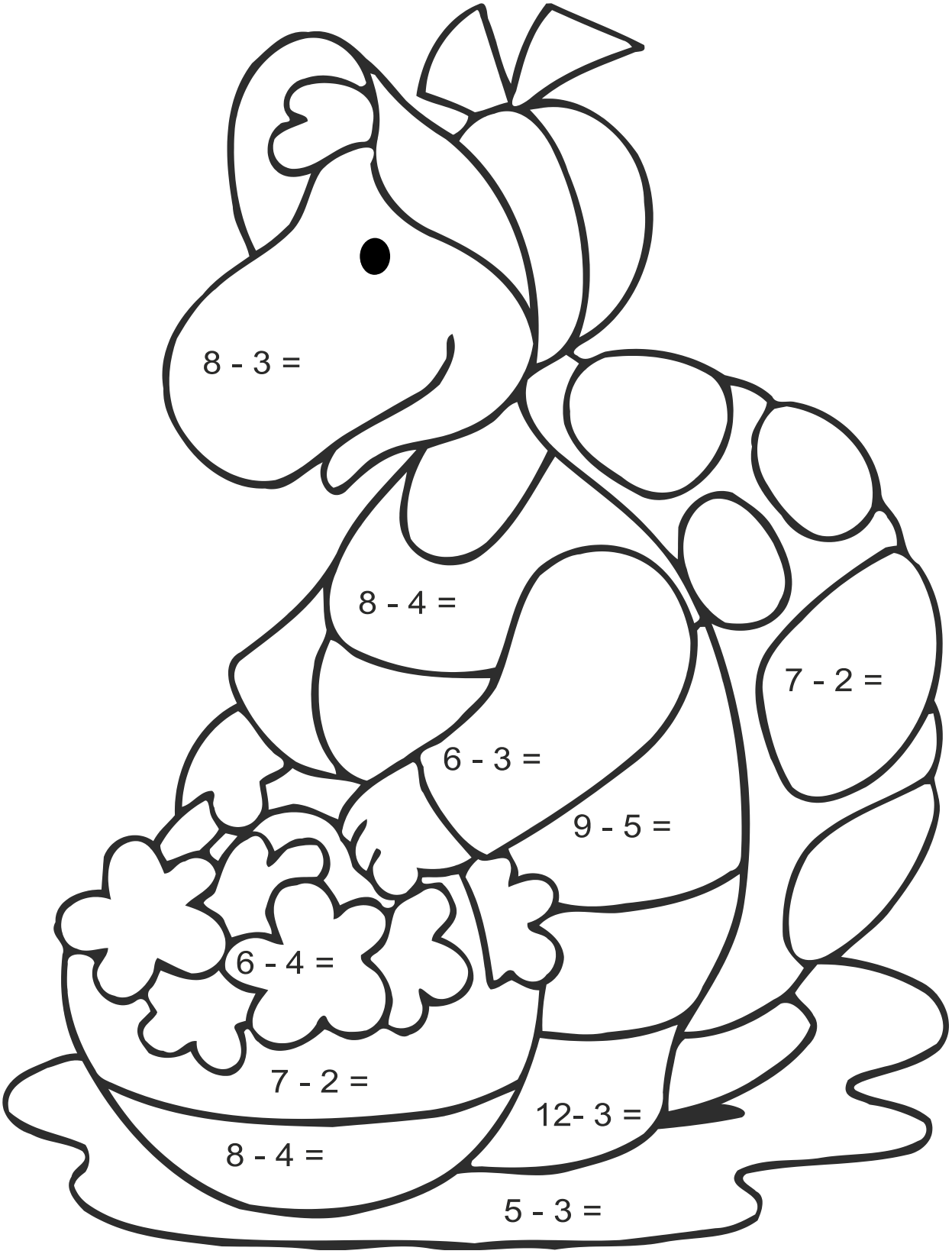

- Resta y colorea

WWW.EDUCACIONPREESCOLAR.ORG

MATEMÁTICA

Nombre:

5 AÑOS

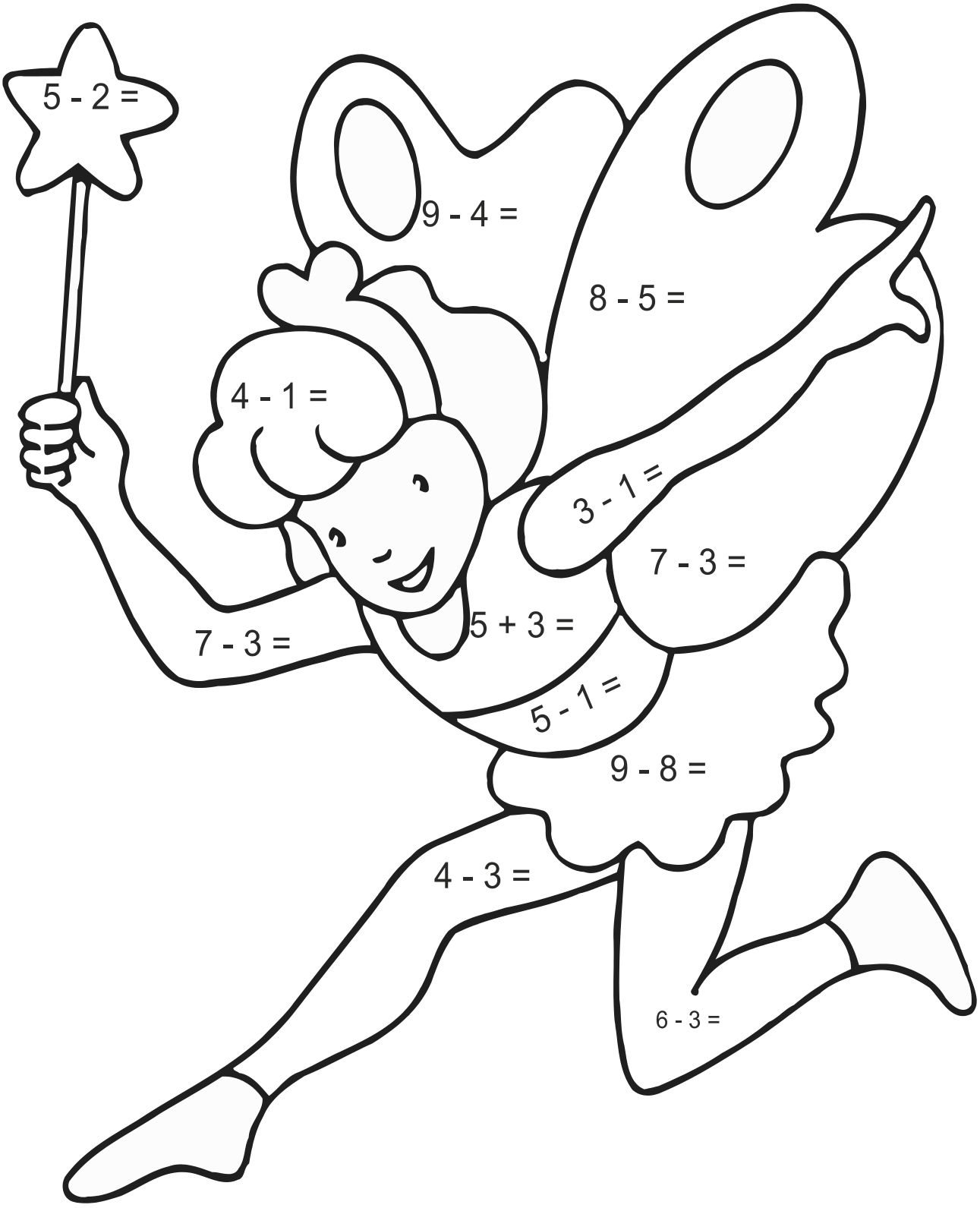

- Restar y colorear

WWW.EDUCACIONPREESCOLAR.ORG

WWW.EDUCACIONPREESCOLAR.ORG