MATEMÁTICA

Nombre:

5 AÑOS

DESCENDENTE – ASCENDENTE

UNA ESCALERA DE NÚMEROS ASCENDENTES 1 AL 9

1.Escribe los números para completar la escalerita

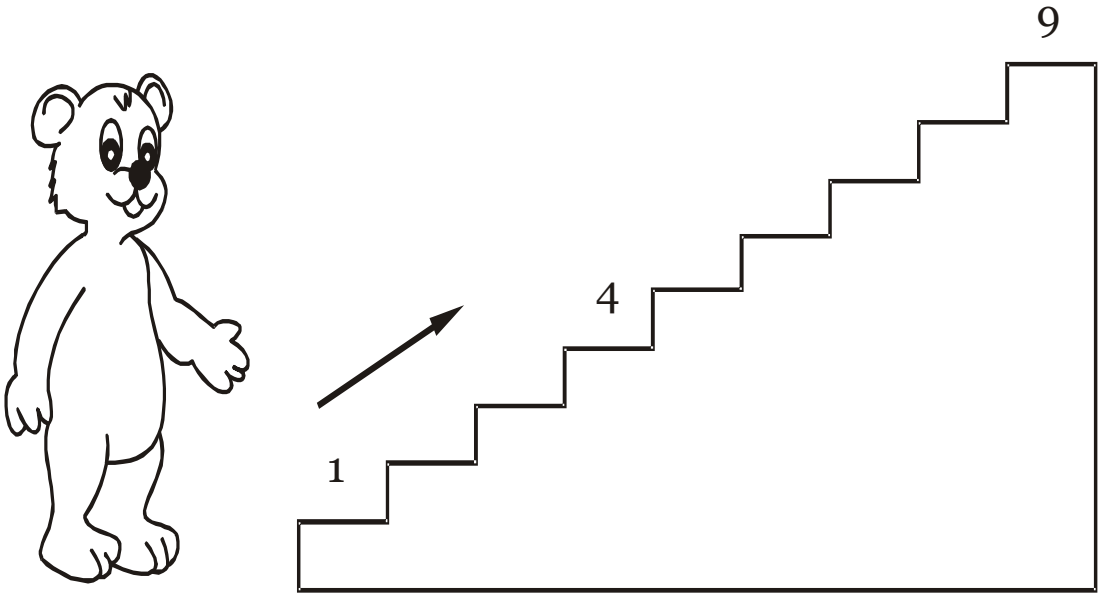

UNA ESCALERA DE NÚMEROS DESCENDENTES 9 AL 1

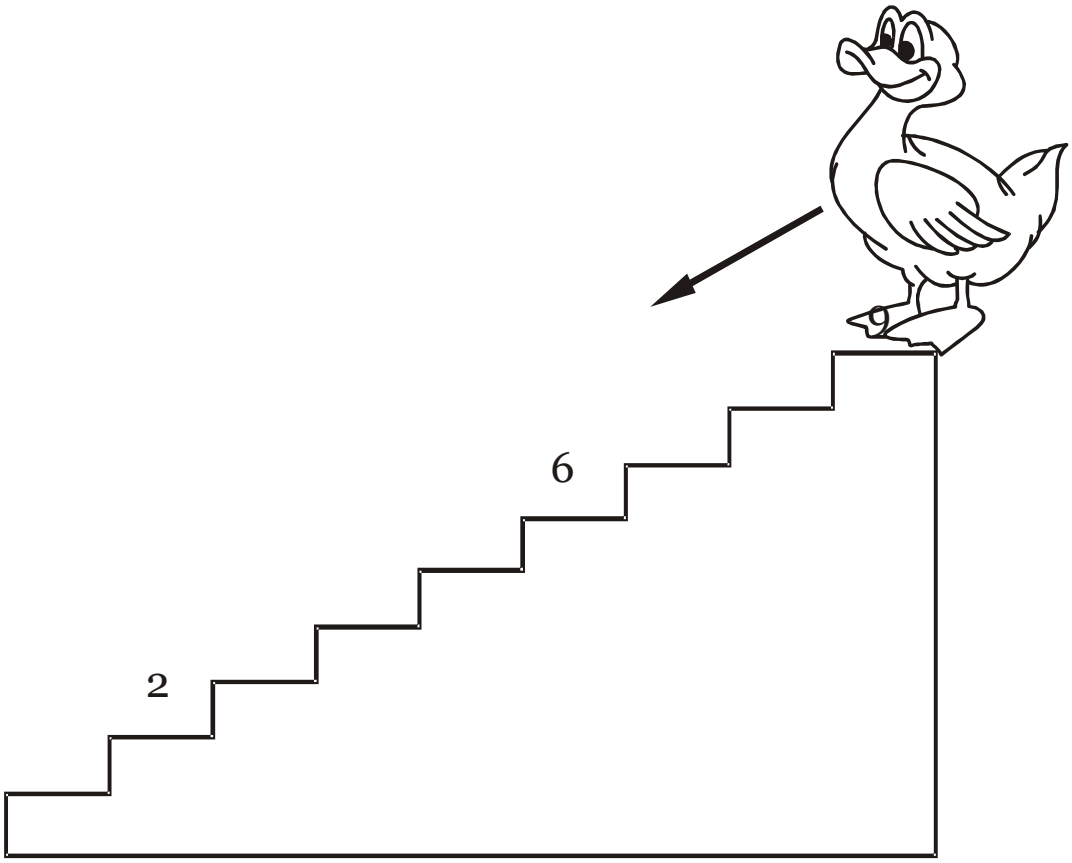

WWW.EDUCACIONPREESCOLAR.ORG

MATEMÁTICA 5 AÑOS

Nombre:

1. Completa de acuerdo a lo que se te indica.

ASCENDENTE

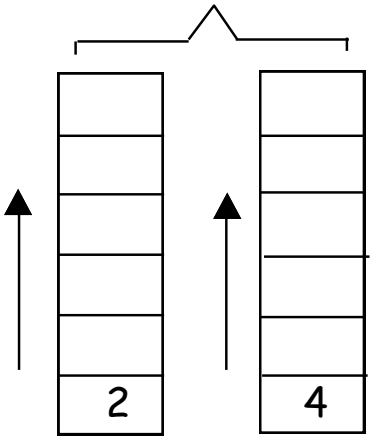

DESCENDENTE

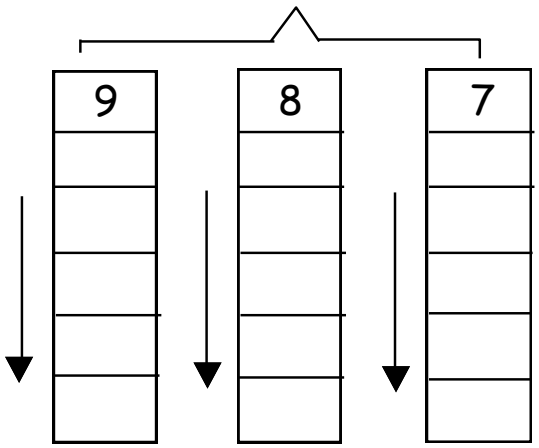

2. Completa las siguientes series:

- Ascendente

0			3						9
2	3		5		7				
4			7						
1									
5									

- Descendente

9	8								
8			5			2			
6		4			1				
7	6								
9		7		5		3			

WWW.EDUCACIONPREESCOLAR.ORG

MATEMÁTICA

Nombre:

5 AÑOS

Completar la secuencia

Observa con atención el orden de los números y escribe aquellos que falta

1

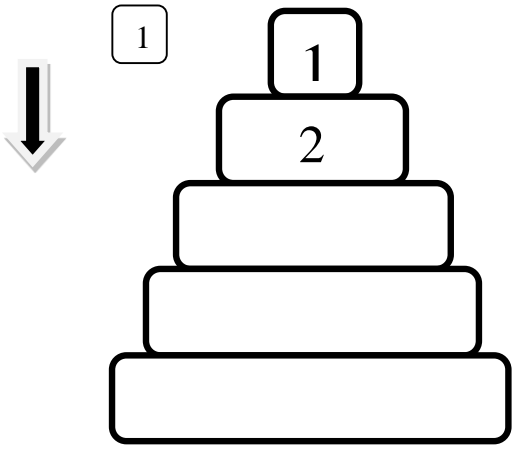

2

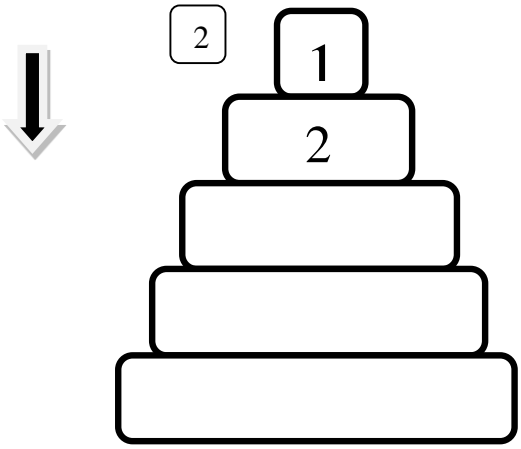

3

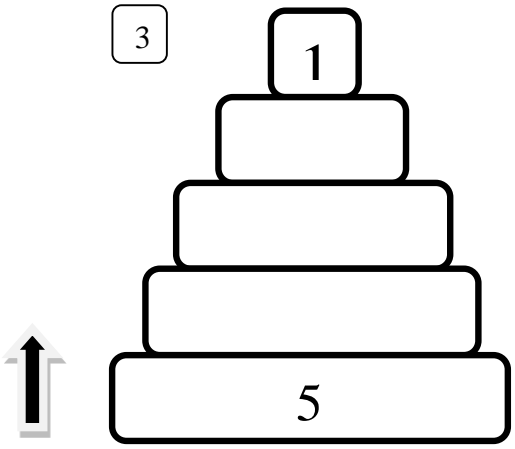

4

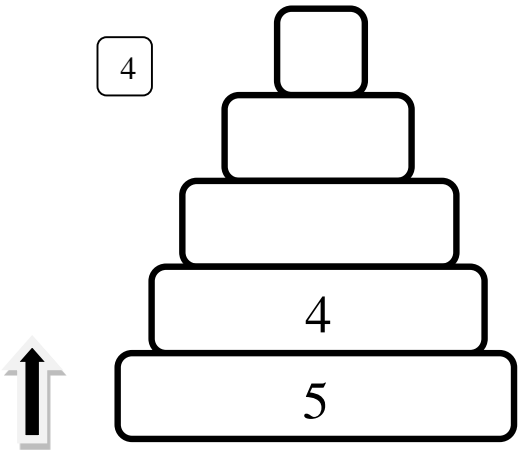

5

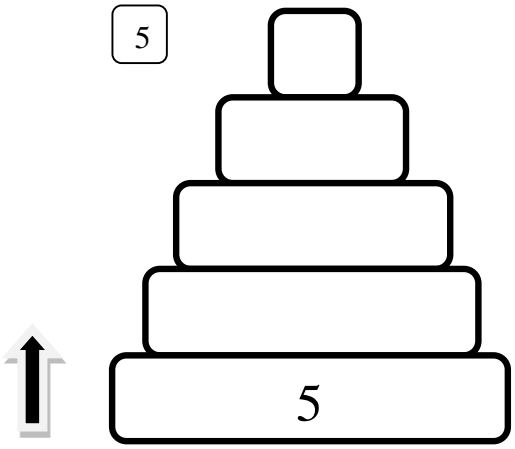

6

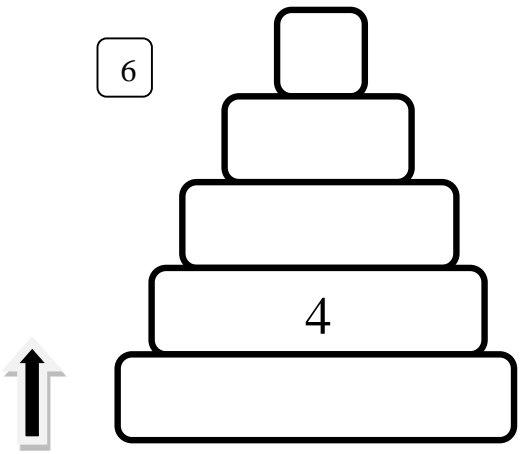

WWW.EDUCACIONPREESCOLAR.ORG