Nombre:

5 AÑOS

FIGURAS GEOMÉTRICAS

- Pinta las figuras geométricas según indican

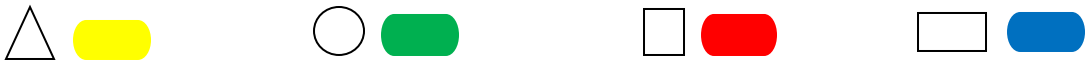

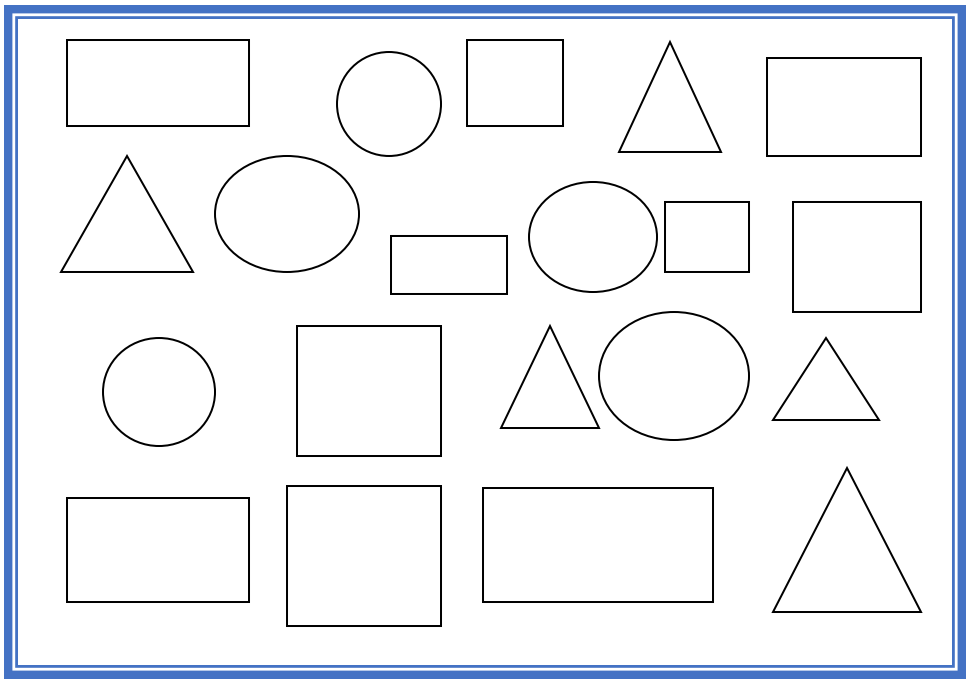

- Cuenta las figuras geométricas que encuentres:

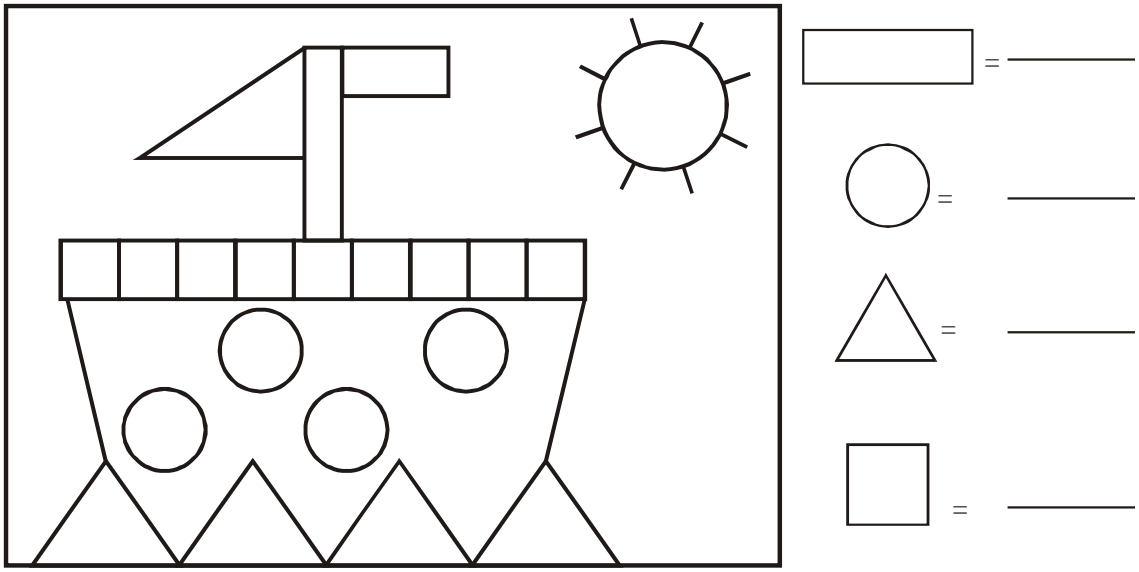

WWW.EDUCACIONPREESCOLAR.ORG